Сличност, подударност, симетрија

Утврђивање

Реши следеће задатке:

1.

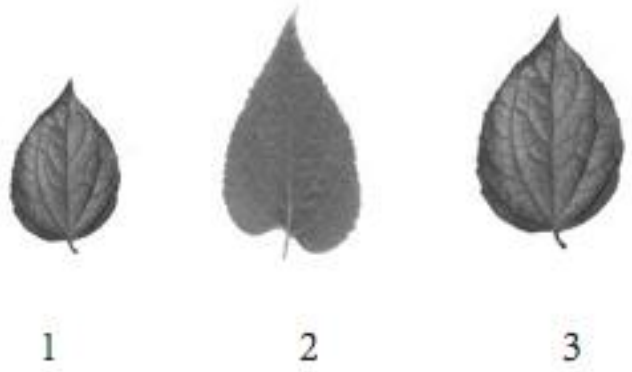

Која два листа су слична?

Слични су листови ___ и ____.

2.

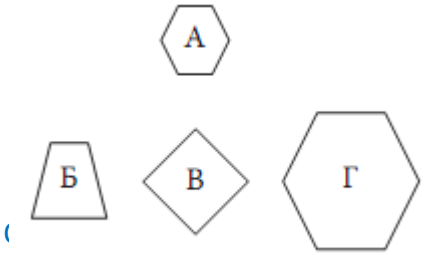

Погледај цртеж и одговори на питање.

Која фигура је слична фигури А?

Одговор:_____

3. ***На слици су подударне фигуре:***

а) А и G,

б) А и Е,

в) В и Н

г) В и D.

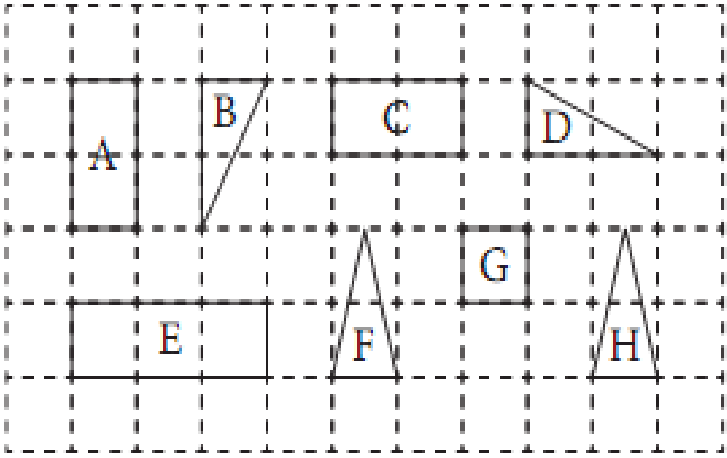

4.

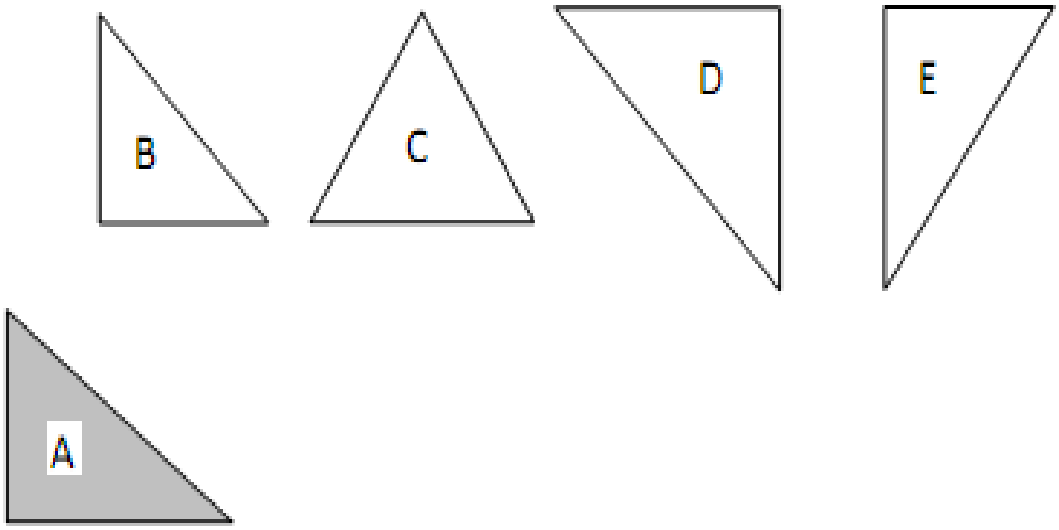

Који од троуглова B, C, D, E је подударан са троуглом A?

***5.**

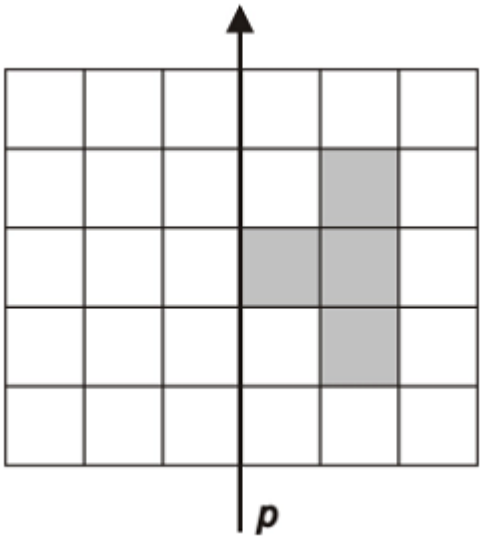

Осенчите четири поља на слици тако да добијете фигуру симетричну у односу на праву p.*

***6.**

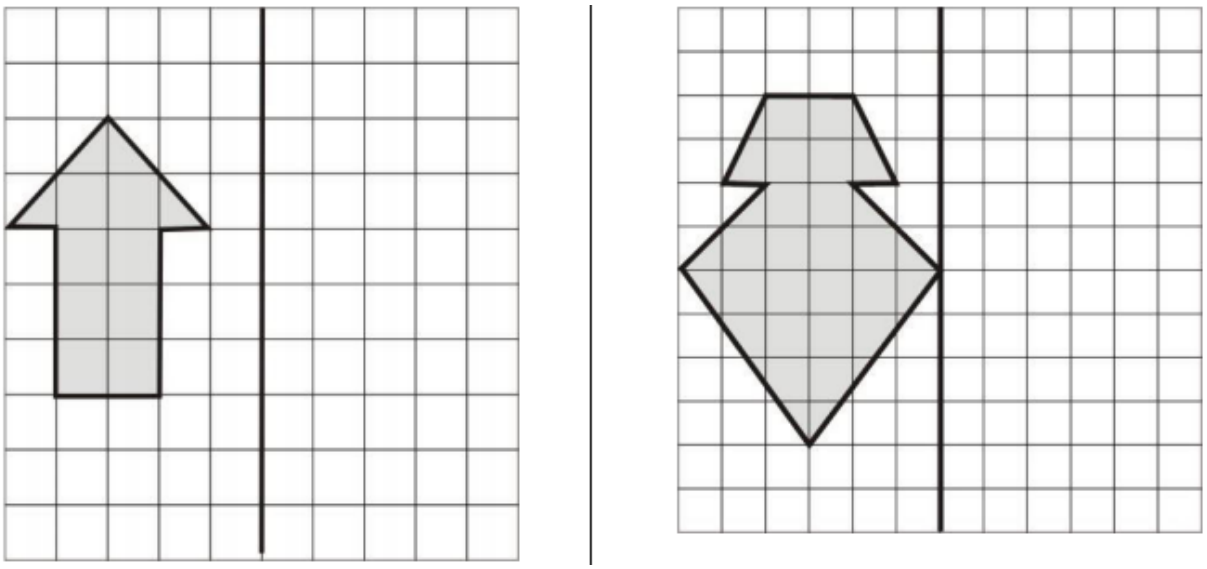

Користећи квадратну мрежу нацртај фигуру симетричну датој у односу на праву p.*

***7.**

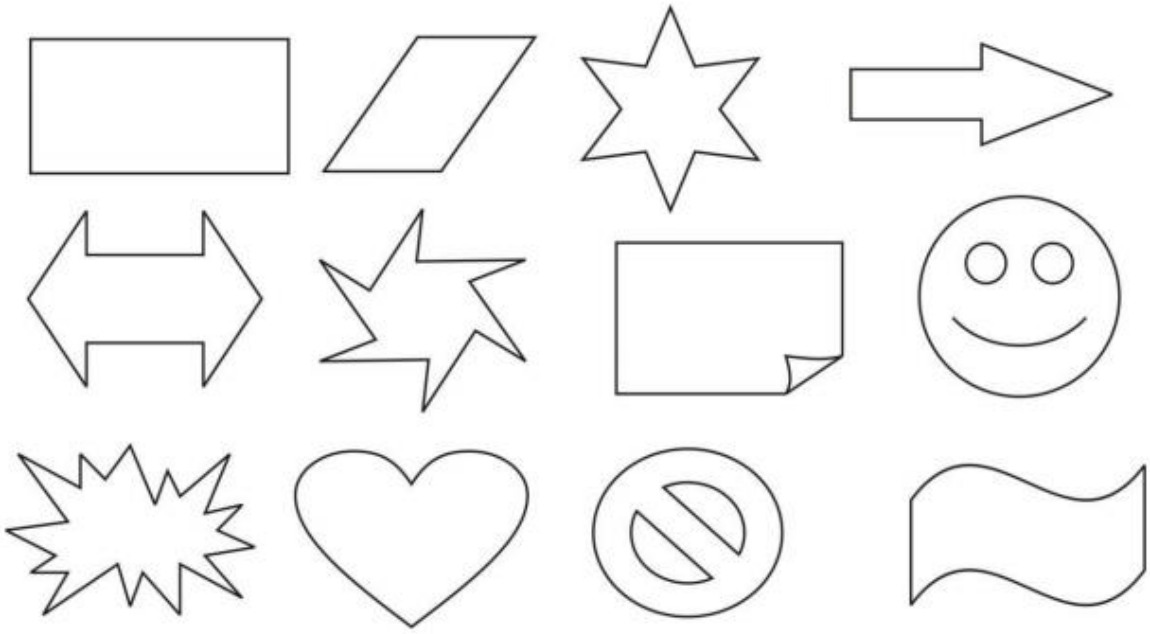

Осенчи осносиметричне фигуре и нацртај им све осе симетрије.*